Mengenal
LINGKARAN

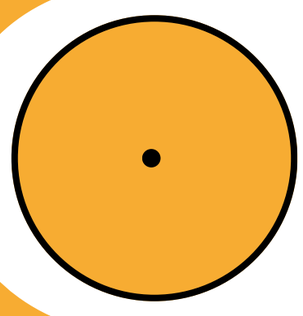

TITIK PUSAT

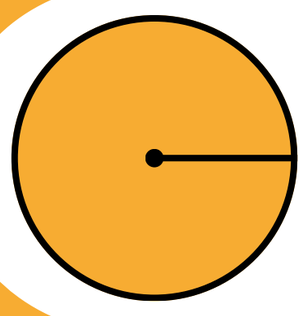

Titik pusat lingkaran adalah titik yang berada di tengah lingkaran

JARI-JARI

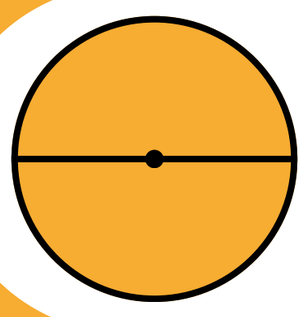

Jari–jari lingkaran adalah garis yang menghubungkan titik pusat ke titik pada lingkaran

DIAMETER

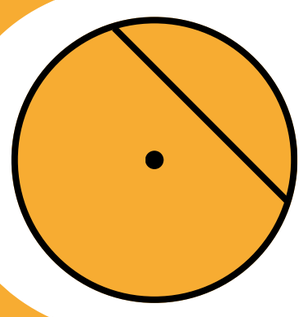

Diameter lingkaran adalah ruas garis yang menghubungan satu titik ke titik lain pada lingkaran dan ruas garis tersebut melewati titik pusat

TALI BUSUR

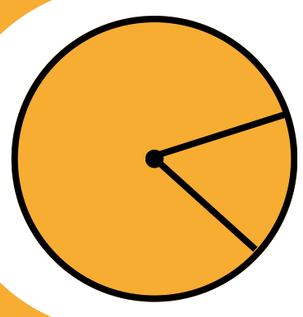

Tali busur lingkaran adalah ruas garis yang menghubungkan ruas garis dari satu titik dengan titik yang lain dalam lingkaran

JURING

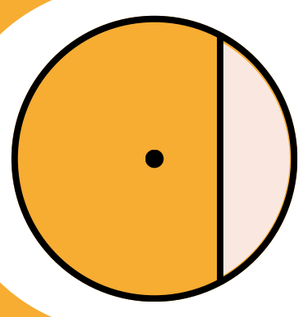

Juring lingkaran adalah luas daerah pada lingkaran yang dibatasi oleh dua buah jari–jari dan busur lingkaran

TEMBERENG

Tembereng lingkaran adalah luas daerah yang berada dalam lingkaran yang dibatasi oleh tali busur dan busur lingkaran

LEMBAR
KERJA

MENENTUKAN JARAK BUMI MENGGUNAKAN BUSUR LINGKARAN

Nama:

Kelas:

Perhatikan Tautan berikut dan pahami
Tutorial

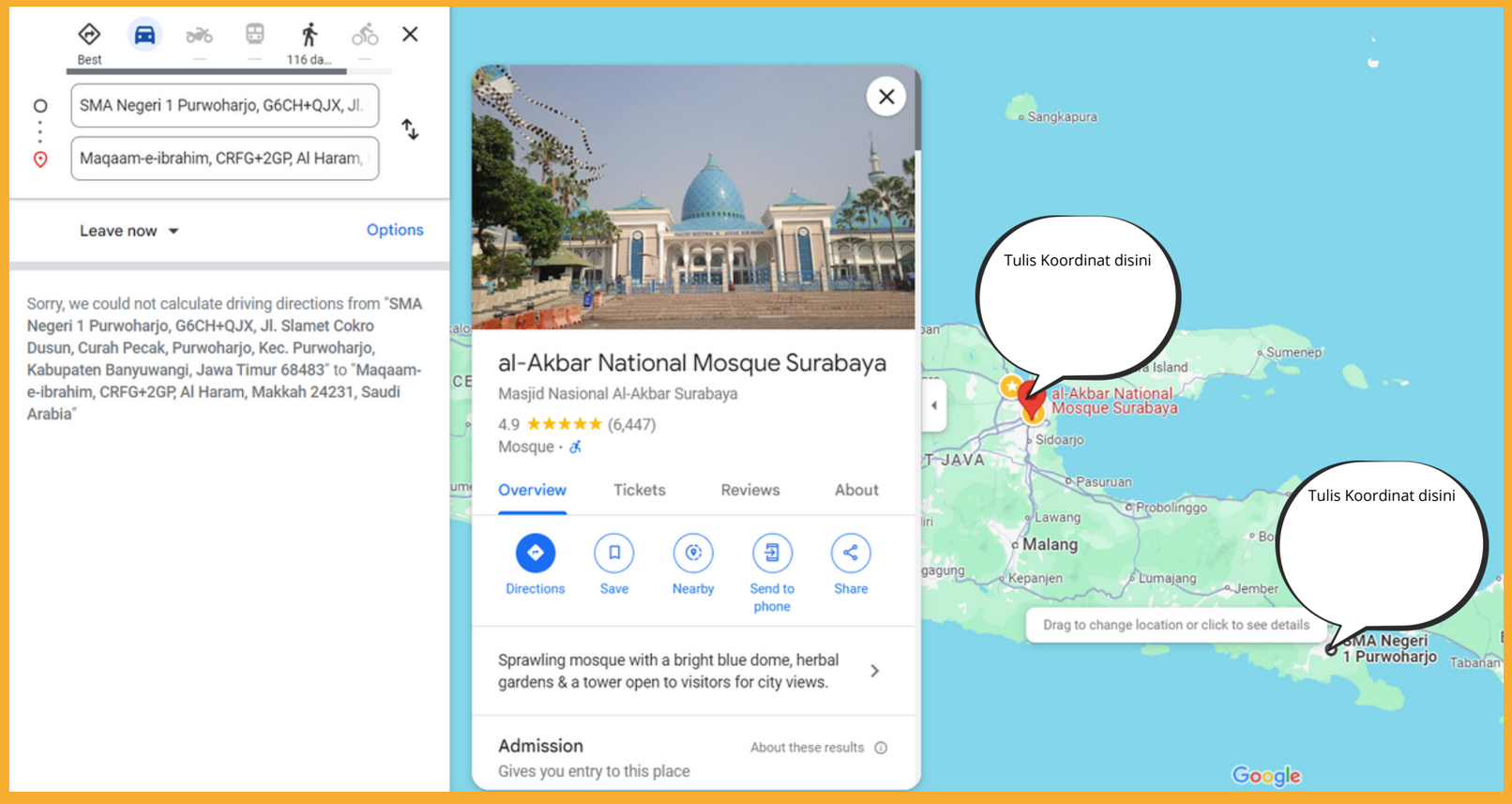

Tentukan titik koordinat dari lokasi yang diberi tanda berikut

Tulis Koordinat disini

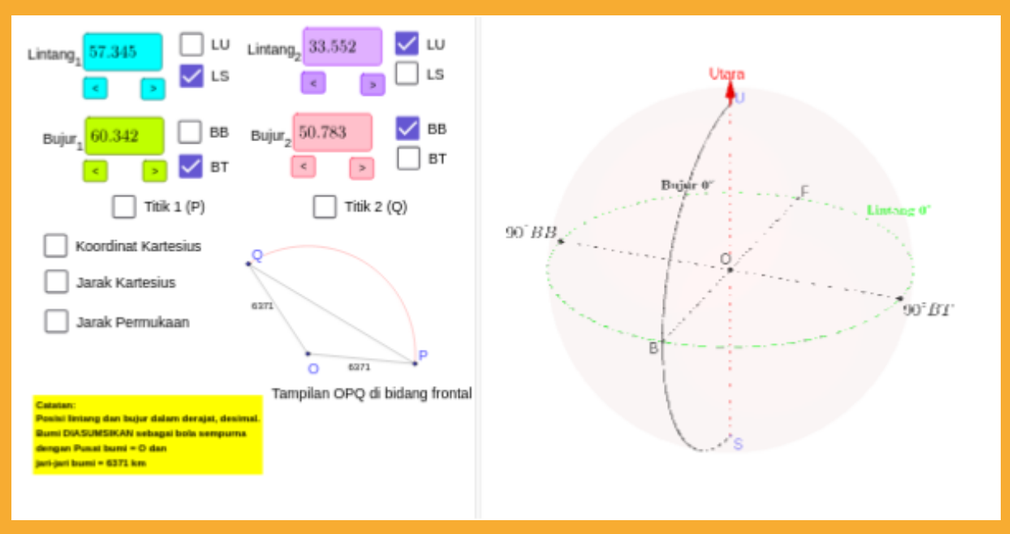

Menggunakan Aplet pada Geogebra berikut. Analisis temuan kalian

https://www.geogebra.org/m/sstcgudj